計算点つなぎ

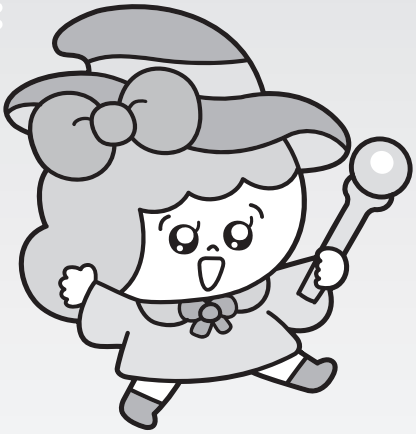

☆から★まで順番に点をつないで現れる4つの計算式の答えを全て足すといくつになるでしょう？

103

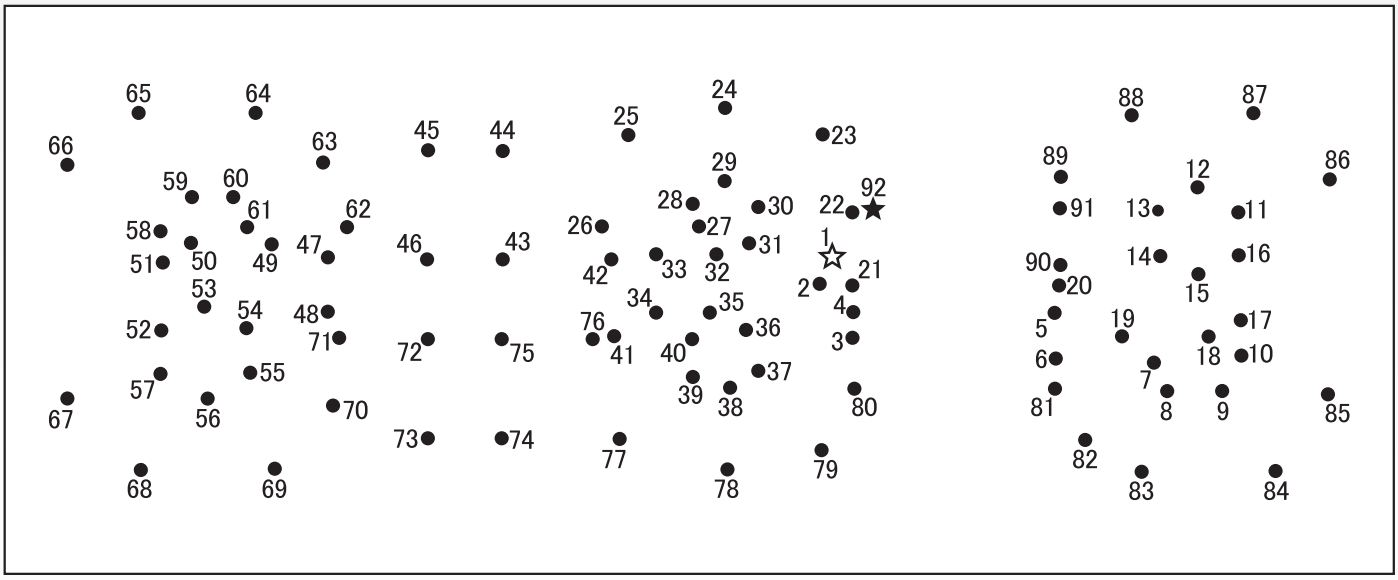

てんの数 92

作家／小池まいこ

104

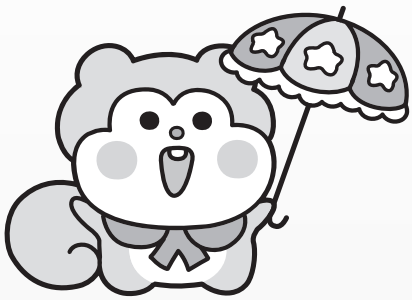

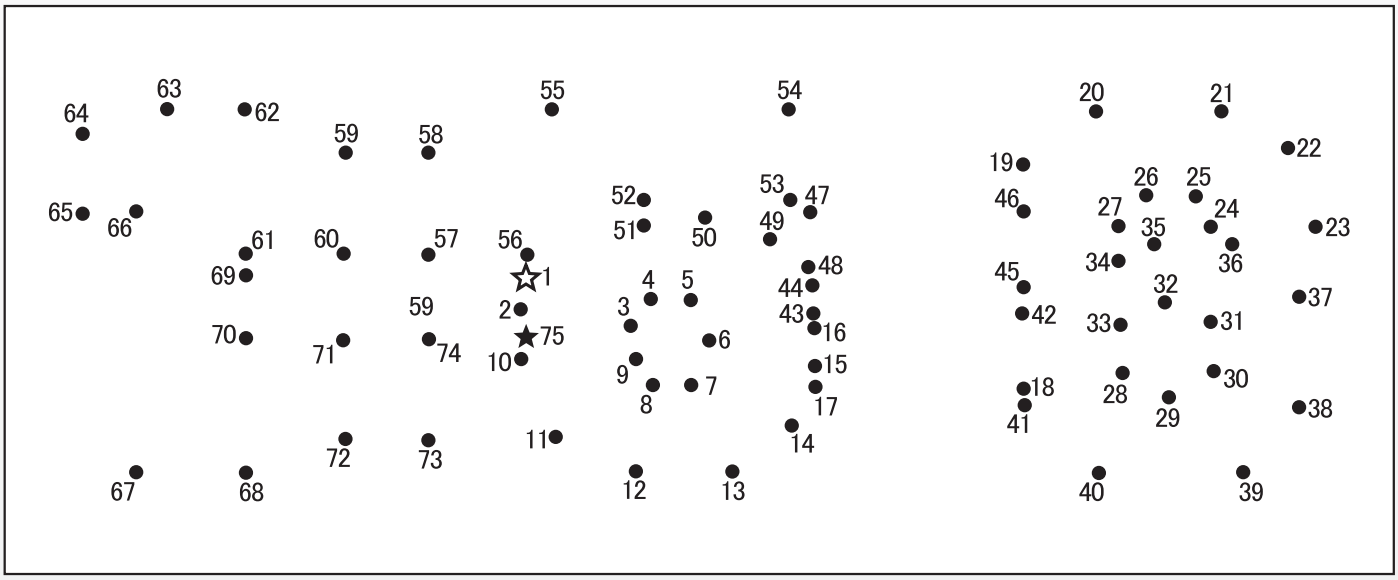

てんの数 75

作家／小池まいこ